CENTRALNA KOMISJA EGZAMINACYJNA

Arkusz zawiera informacje prawnie chronione do momentu rozpoczęcia egzaminu.

WYPEŁNIA ZESPÓŁ NADZORUJĄCY

KOD UCZNIA | **PESEL**

Miejsce na naklejkę.
Sprawdź, czy kod na naklejce to **O-Q00**.

Egzamin ósmoklasisty
Matematyka

DATA: **25 maja 2022 r.**
GODZINA ROZPOCZĘCIA: **9:00**
CZAS PRACY: **do 150 minut**

Instrukcja dla ucznia

1. Sprawdź, czy arkusz składa się z 40 kolejno ponumerowanych stron.
2. Sprawdź, czy w arkuszu znajduje się 18 zadań.
3. Brak stron lub inne wady arkusza zgłoś nauczycielowi.
4. Czytaj uważnie wszystkie zadania.
5. Wykonuj zadania zgodnie z poleceniami.
6. Wszystkie zadania rozwiązuj długopisem lub piórem.
7. W każdym zadaniu poprawna jest zawsze tylko jedna odpowiedź.
8. Jeśli się pomylisz, postępuj zgodnie z informacjami zamieszczonymi na następnej stronie.

Powodzenia!

WYPEŁNIA ZESPÓŁ NADZORUJĄCY

☐ Uprawnienia ucznia do dostosowania zasad oceniania.

Uczeń **nie przenosi** odpowiedzi na kartę odpowiedzi.

OMAP-**Q00**-2205

Układ graficzny
© CKE 2018

Zapoznaj się z poniższymi informacjami

1. Jak zaznaczyć pomyłkę w zadaniach zamkniętych?

   Jeśli się pomylisz, błędne zaznaczenie skreśl i otocz kółkiem inne rozwiązanie, np.

   A.

   ~~B.~~

   C.

   D.

   albo

   TAK ~~NIE~~

2. Jak zaznaczyć pomyłkę i zapisać poprawną odpowiedź w zadaniach otwartych?

   Jeśli się pomylisz, zapisując odpowiedź w zadaniu otwartym, pomyłkę przekreśl i napisz poprawną odpowiedź, np.

   nad niepoprawnym fragmentem

   Obwód kwadratu jest równy ~~52 cm~~. 50 cm

   lub obok niego

   Obwód kwadratu jest równy ~~52 cm~~. 50 cm

Zadania egzaminacyjne są wydrukowane na kolejnych stronach.

Zadanie 1.

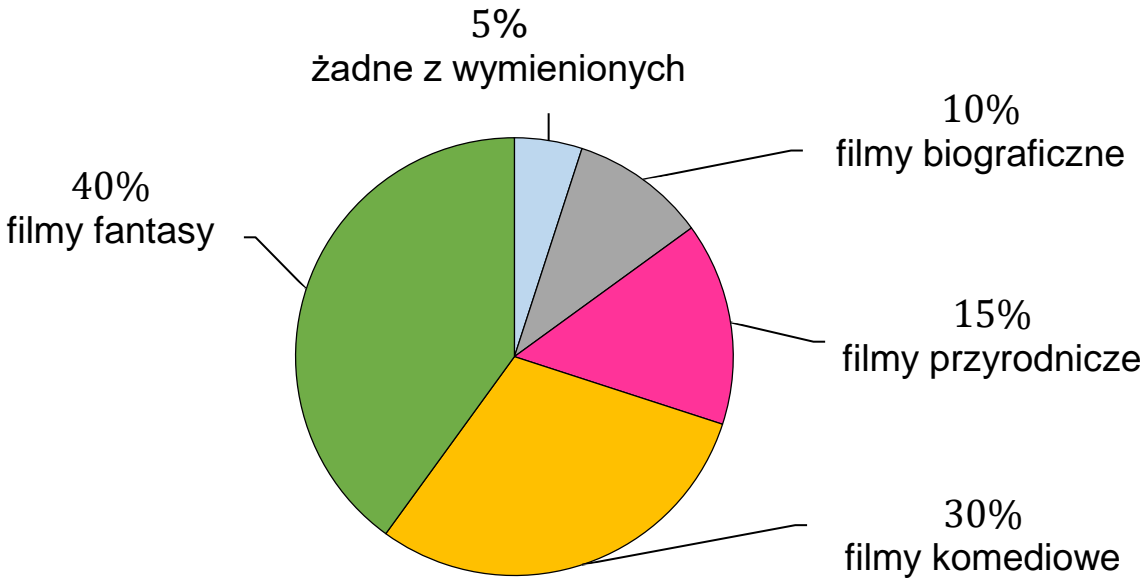

(2 pkt)

Na diagramie poniżej przedstawiono procentowy rozkład odpowiedzi uczniów na pytanie: Jakie filmy oglądasz najchętniej?

Każdy z uczniów zaznaczył tylko jedną odpowiedź.

Czworo uczniów zaznaczyło odpowiedź „żadne z wymienionych”.

Oceń, czy zdania dotyczące zadanego pytania są prawdziwe.

Otocz kółkiem TAK albo NIE.

1. Na zadane pytanie odpowiedziało 80 uczniów.

   TAK NIE

2. Filmy fantasy wybrało o 20 uczniów więcej niż uczniów, którzy wybrali filmy przyrodnicze.

   TAK NIE

Brudnopis (*nie podlega ocenie*)

Zadanie 2. (1 pkt)

Dokończ zdanie. Otocz kółkiem właściwą odpowiedź.

Wartość wyrażenia $\frac{4^2}{5} - \frac{3^2}{5}$ jest równa

A. $\frac{25}{5}$

B. $\frac{14}{5}$

C. $\frac{7}{5}$

D. $\frac{2}{5}$

Brudnopis (*nie podlega ocenie*)

Zadanie 3. (1 pkt)

W trzycyfrowej liczbie cyfrą setek jest 3, a cyfrą jedności jest 2.

Dokończ zdanie. Otocz kółkiem właściwą odpowiedź.

Liczba ta jest podzielna przez 9, gdy cyfrą dziesiątek jest

A. 2

B. 3

C. 4

D. 5

Brudnopis (*nie podlega ocenie*)

Zadanie 4. (1 pkt)

Dane są trzy liczby:

$x = \frac{10^3 \cdot 10^7}{10}$ $\qquad$ $y = (10^2)^3 \cdot 10^6$ $\qquad$ $z = 10^5 \cdot \frac{10^8}{10^2}$

Która z tych liczb jest mniejsza od liczby 10^{10}?

Otocz kółkiem właściwą odpowiedź.

A. Tylko x.

B. Tylko y.

C. Tylko z.

D. Każda z liczb x, y, z.

Brudnopis (*nie podlega ocenie*)

Zadanie 5. (2 pkt)

Kierowca przejechał ze stałą prędkością trasę o długości $22{,}5\ \mathrm{km}$ w czasie 15 minut.

Oblicz prędkość, z jaką kierowca przejechał tę trasę. Wynik zapisz w $\frac{\mathrm{km}}{\mathrm{h}}$.

Zapisz obliczenia i odpowiedź.

Odpowiedź: Kierowca przejechał tę trasę z prędkością ..... $\frac{\text{km}}{\text{h}}$.

Zadanie 6. (1 pkt)

Na plantacji malin Wojtek zbierał owoce do jednakowych koszyków.
W ośmiu takich koszykach mieszczą się łącznie cztery kilogramy malin.
Wojtek napełnił tymi owocami 40 koszyków.

Uzupełnij zdanie.

Wojtek zebrał ..... kg malin.

Brudnopis (*nie podlega ocenie*)

Zadanie 7. (1 pkt)

Dane jest wyrażenie $\frac{n^2-3}{6}$ oraz liczby: $-3,\ -1, 0, 1, 3.$

Dla której z danych liczb wartość podanego wyrażenia jest najmniejsza?
Otocz kółkiem właściwą odpowiedź.

A. -3

B. -1

C. 0

D. 1

E. 3

Brudnopis (*nie podlega ocenie*)

Zadanie 8. (1 pkt)

Od liczby $\sqrt{25}$ odejmujemy 7.

Dokończ zdanie. Otocz kółkiem właściwą odpowiedź.

Otrzymany wynik jest liczbą

A. równą 2.

B. równą (-2).

C. dodatnią mniejszą od 2.

D. ujemną większą od (-2).

Brudnopis (*nie podlega ocenie*)

Zadanie 9. (2 pkt)

Hania miała 4 korale srebrne, 8 korali czerwonych i kilka korali zielonych.

Następnie ze wszystkich tych korali zrobiła naszyjnik.

Zielone korale stanowią $\frac{1}{5}$ wszystkich korali w zrobionym naszyjniku.

Oblicz, ile zielonych korali jest w naszyjniku.

Zapisz obliczenia i odpowiedź.

Odpowiedź: Liczba korali zielonych w naszyjniku jest równa ..... .

Zadanie 10.

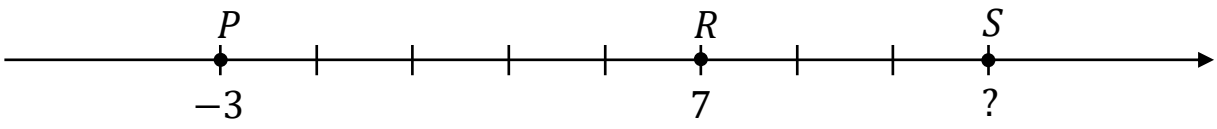

(1 pkt)

Na osi liczbowej zaznaczono punkty P, R i S oraz podano współrzędne punktów P i R. Odcinek PS jest podzielony na 8 równych części (zobacz rysunek poniżej).

Dokończ zdanie. Otocz kółkiem właściwą odpowiedź.

Współrzędna punktu S jest równa

A. 10

B. 11

C. 13

D. 15

Brudnopis (*nie podlega ocenie*)

Zadanie 11. (1 pkt)

Plik z prezentacją multimedialną Igora ma rozmiar $13\ \mathrm{MB}$ (megabajtów), a plik z prezentacją multimedialną Lidki jest $2{,}5$ razy większy.

Dokończ zdanie. Otocz kółkiem właściwą odpowiedź.

Plik z prezentacją Lidki ma rozmiar

A. $15{,}5\ \mathrm{MB}$

B. $18{,}0\ \mathrm{MB}$

C. $26{,}0\ \mathrm{MB}$

D. $32{,}5\ \mathrm{MB}$

Brudnopis (*nie podlega ocenie*)

Zadanie 12.

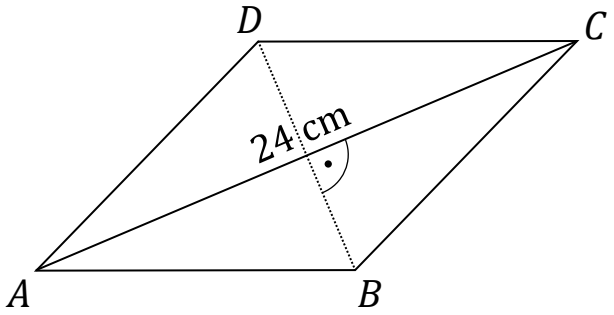

(3 pkt)

Dany jest romb $ABCD$. Obwód tego rombu jest równy $52\ \mathrm{cm}$, a przekątna AC ma długość $24\ \mathrm{cm}$ (zobacz rysunek poniżej).

Oblicz długość przekątnej BD rombu $ABCD$.

Zapisz obliczenia i odpowiedź.

Odpowiedź: W rombie $ABCD$ przekątna BD ma długość ..... .

Zadanie 13. (1 pkt)

W bibliotece na dwóch półkach stoi łącznie 35 książek.

Na pierwszej półce stoi $\frac{3}{7}$ wszystkich książek i jeszcze 3 książki.

Które wyrażenie opisuje, ile książek stoi na pierwszej półce?

Otocz kółkiem właściwą odpowiedź.

A. $35 : \frac{3}{7} - 3$

B. $35 : \frac{3}{7} + 3$

C. $\frac{3}{7} \cdot 35 - 3$

D. $\frac{3}{7} \cdot 35 + 3$

Brudnopis (*nie podlega ocenie*)

Zadanie 14. (1 pkt)

Trzy koleżanki kupiły bilety autobusowe w tym samym automacie.

Martyna kupiła 6 biletów 75-minutowych i zapłaciła za te bilety 24 zł.

Weronika kupiła 4 bilety 20-minutowe i zapłaciła za nie 12 zł.

Ania kupiła 2 bilety 75-minutowe i 2 bilety 20-minutowe.

Ile Ania zapłaciła za bilety? Otocz kółkiem właściwą odpowiedź.

A. 7 zł

B. 14 zł

C. 19 zł

D. 20 zł

Brudnopis (*nie podlega ocenie*)

Zadanie 15.

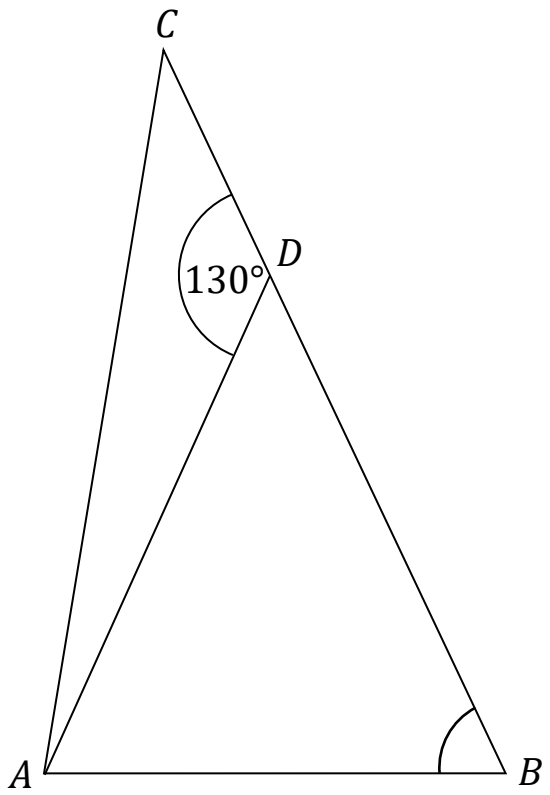

(1 pkt)

Dany jest trójkąt ABC. Punkt D leży na boku BC tego trójkąta.

Odcinek AD ma taką samą długość jak odcinek BD.

Kąt ADC ma miarę $130°$ (zobacz rysunek poniżej).

Dokończ zdanie. Otocz kółkiem właściwą odpowiedź.

Kąt ABC ma miarę

A. $50°$

B. $55°$

C. $60°$

D. $65°$

Brudnopis (*nie podlega ocenie*)

Zadanie 16. (1 pkt)

Do pustego pudełka włożono 6 kulek zielonych i 8 kulek niebieskich. Potem do tego pudełka dołożono 9 kulek zielonych.

Jakie jest prawdopodobieństwo wylosowania kulki niebieskiej po dołożeniu kulek zielonych? Otocz kółkiem właściwą odpowiedź.

A. $\frac{6}{23}$

B. $\frac{8}{23}$

C. $\frac{9}{23}$

D. $\frac{14}{23}$

Brudnopis (*nie podlega ocenie*)

Zadanie 17.

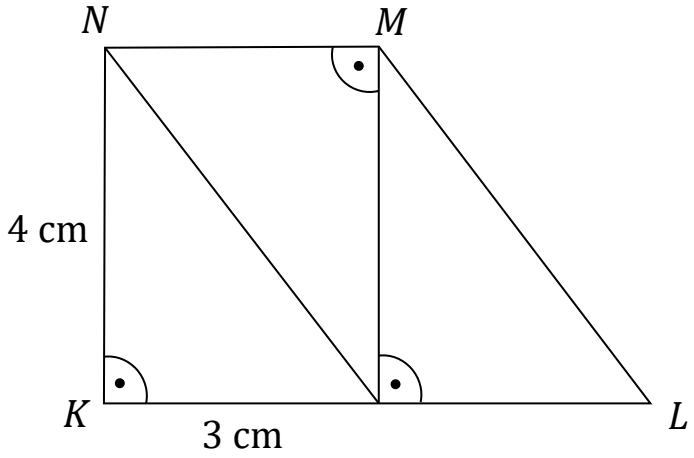

(2 pkt)

Na rysunku przedstawiono trapez $KLMN$ zbudowany z trzech jednakowych trójkątów prostokątnych o przyprostokątnych długości 3 cm i 4 cm.

Oceń, czy zdania dotyczące pola i obwodu trapezu są prawdziwe.
Otocz kółkiem TAK albo NIE.

1. Pole trapezu $KLMN$ jest równe 18 cm^2.

   TAK NIE

2. Obwód trapezu $KLMN$ jest równy 18 cm.

   TAK NIE

Brudnopis (*nie podlega ocenie*)

Zadanie 18.

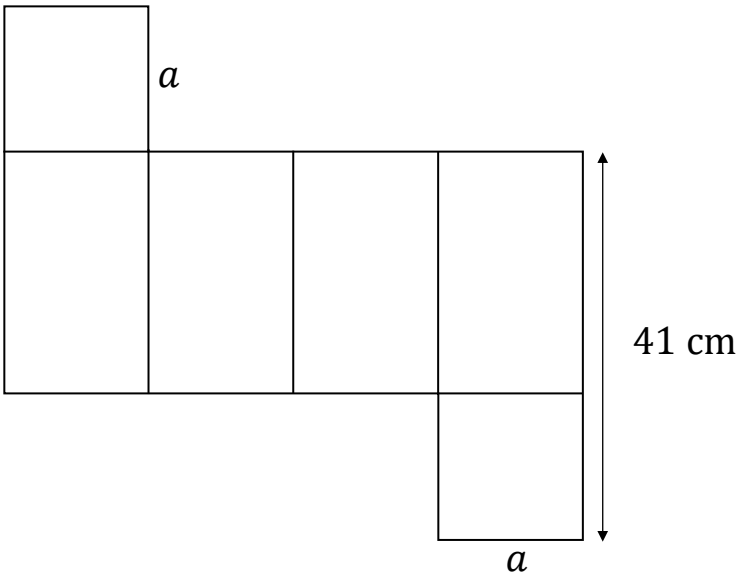

(2 pkt)

Na rysunku przedstawiono siatkę graniastosłupa prawidłowego czworokątnego o długości krawędzi podstawy a równej $16\ \mathrm{cm}$ oraz zapisano jeden z wymiarów tej siatki.

Oblicz objętość tego graniastosłupa.

Zapisz obliczenia i odpowiedź.

Odpowiedź: Objętość tego graniastosłupa jest równa ..... cm^3.

Brudnopis (*nie podlega ocenie*)